nombre | curso | fecha

PAUTA ACTIVIDADES: SUMA Y RESTA DE DECIMALES

1. Mire el ejemplo de la suma de 1,32 + 1,47.

Dibujo 1,32

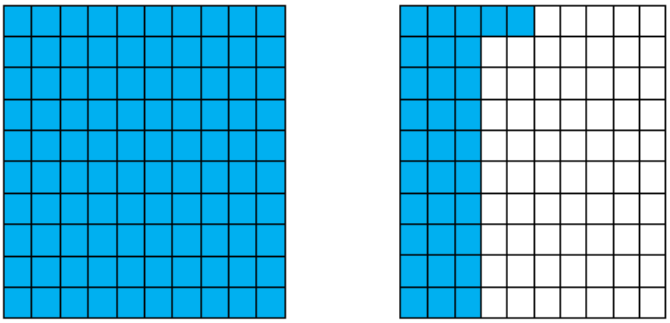

Dibujo 2,47

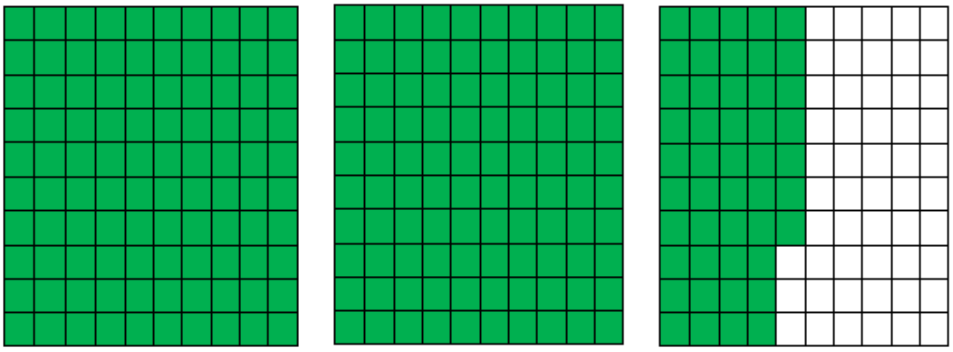

Ahora los uno, para hallar la suma de 1,32 + 2,47

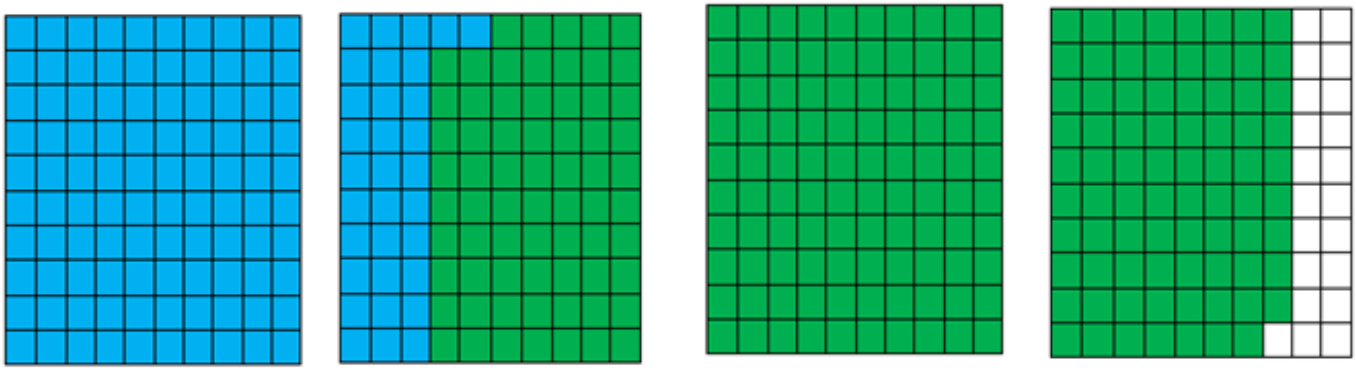

1,32 + 2,47 = 3,79 en palabras se dice tres enteros y setenta y nueve centésimos

2. Pinte y calcule:

a) 1,54 + 2, 41

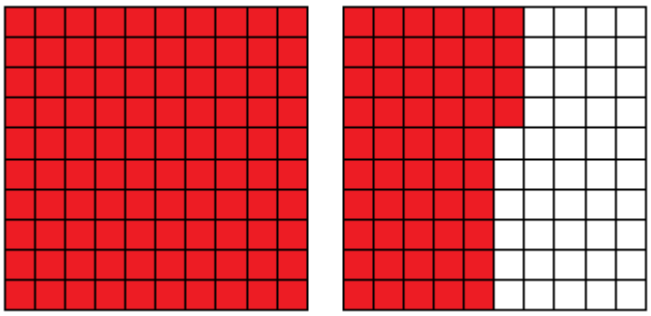

Primero representa 1,54:

Ahora representa 2,41:

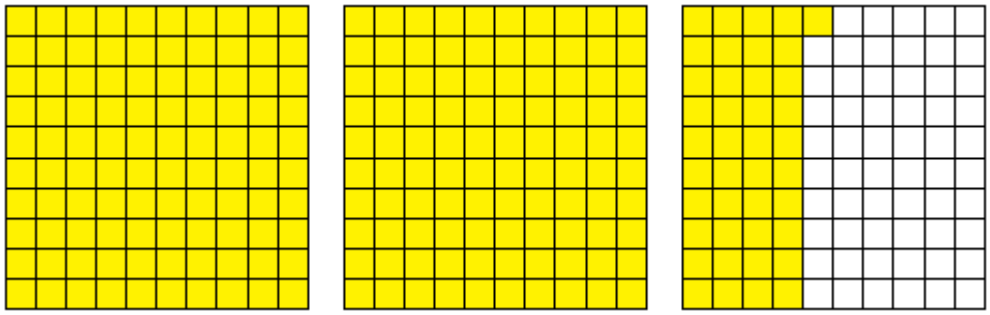

Finalmente representa la suma de 1,54 + 2,41 =

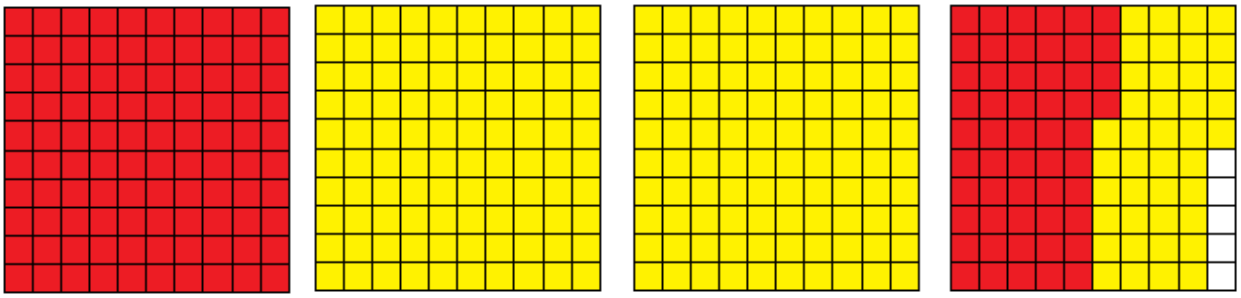

b) 2,04 + 1, 15

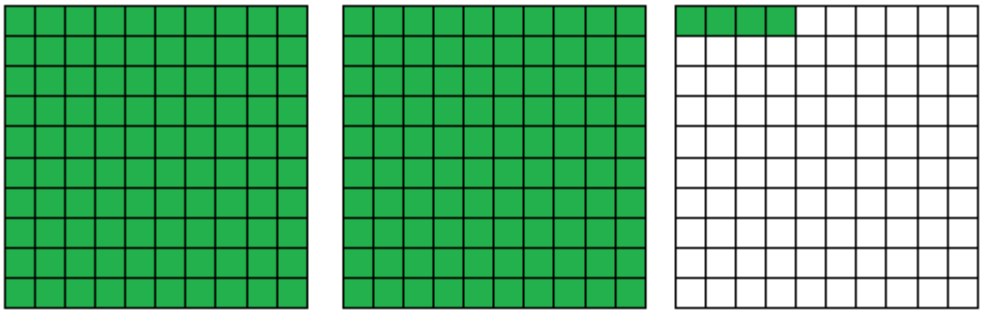

Primero representa 2,04:

Ahora representa 1,15:

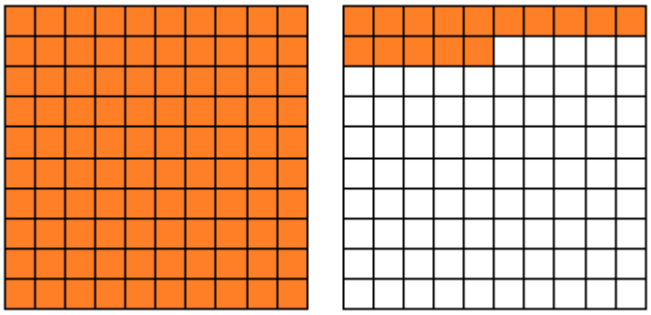

Finalmente representa la suma de 2,04 + 1,15:

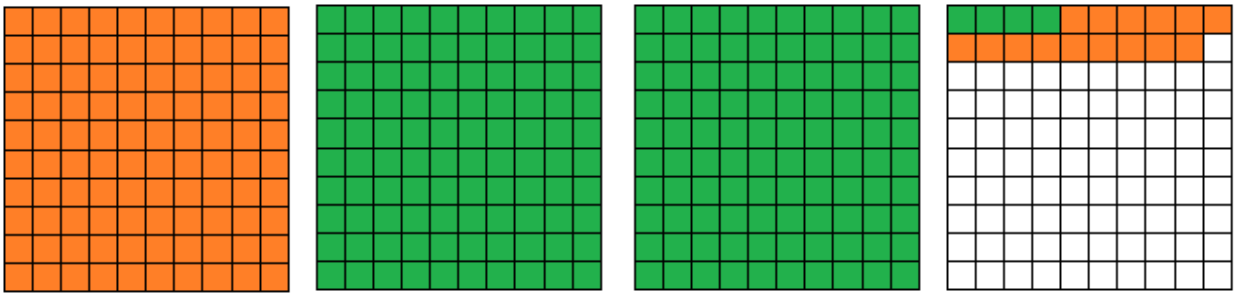