nombre .....

curso ..... fecha .....

ACTIVIDAD: ESTATURAS

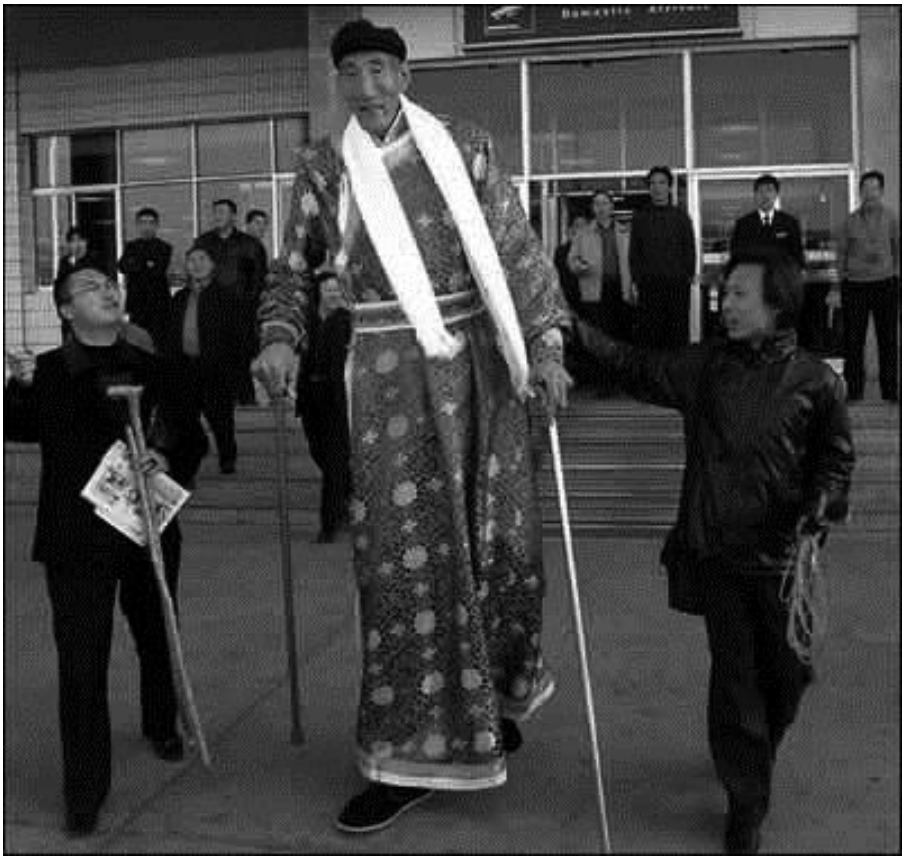

Averigüe la estatura de cada uno de sus compañeros de curso y de sus profesores y complete una tabla de frecuencia como la siguiente:

Número de personas con esa estatura	Estatura
	Entre 1,0 y 1,10 metros
	Entre 1,11 y 1,20 metros
	Entre 1,21 y 1,30 metros
	Entre 1,31 y 1,40 metros
	Entre 1,41 y 1,50 metros
	Entre 1,51 y 1,60 metros
	Entre 1,61 y 1,70 metros
	Entre 1,71 y 1,80 metros
	Entre 1,81 y 1,90 metros

1. Construya un gráfico de barras, basándose en la información recopilada en la tabla.

2. Represente ahora los datos en un gráfico de líneas.

3. Represente los datos en un gráfico circular.

4. Basándose en los tres gráficos que hizo anteriormente, ¿cuál es más adecuado para comparar las personas que tienen estaturas entre 1.0 y 1.20 metros y las personas que tienen estaturas entre 1.30 y 1.50 metros? ¿Por qué?

Elaborado por: Felipe Asenjo Zapata / Centro de Recursos Educativos Avanzados, CREA.

Modificado por: Ministerio de Educación, Chile