nombre | curso | fecha

ACTIVIDADES: AGRICULTURA EN EGIPTO.

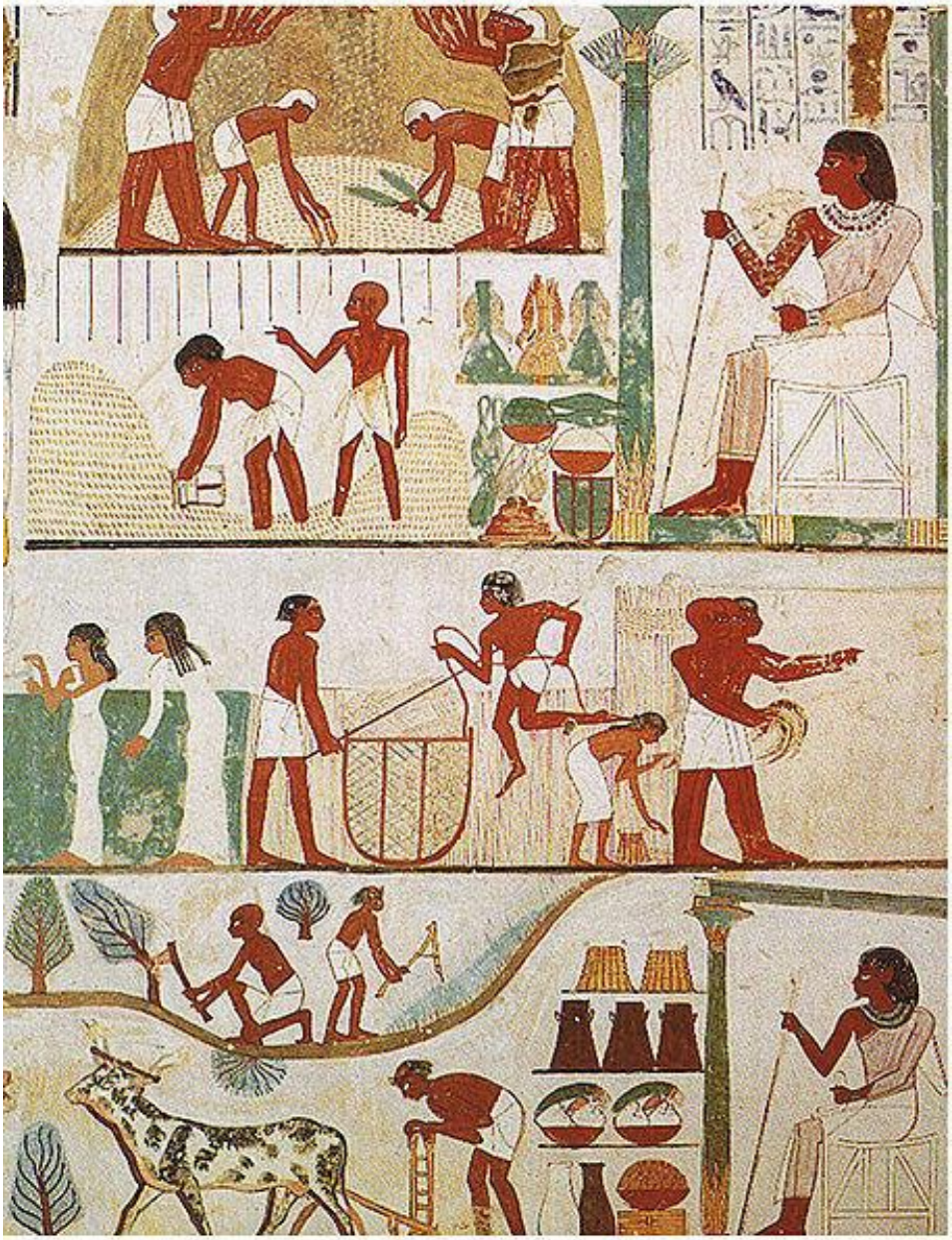

Observe y analice la siguiente imagen, titulada "Escena agrícola desde la tumba de Nakht, 18° dinastía de Tebas, Egipto", tomada en 1907.

Norman de Garis Davies, Nina Davies, http://commons.wikimedia.org

En grupos, discuten y responden por escrito las siguientes preguntas:

a. Según la imagen, ¿Qué importancia tiene la agricultura para la sociedad egipcia?

b. ¿Qué técnicas agrícolas se utilizaban?

c. ¿En qué aspectos de la imagen se aprecia el excedente de producción generado en la actividad agrícola? ¿Cómo se relaciona esto con el comercio?

d. ¿Cómo se organiza el trabajo en la sociedad egipcia?

e. ¿Qué funciones cumplen los diferentes personajes de la escena en la organización social egipcia?

f. ¿Qué valor tiene esta fuente histórica para el estudio del pasado humano?

Cada grupo presenta sus conclusiones de manera oral al resto del curso

Elaborado por: Andrés Baeza.