5º
básico

Aprendo en línea

Priorización Curricular

Orientaciones para el trabajo
con el texto escolar

Matemática

semana 1
clase
2

Ministerio de Educación
Gobierno de Chile

UNIDAD DE CURRÍCULUM Y EVALUACIÓN UCE

En esta clase aprenderás a representar la división con dividendos de tres cifras y divisores de una cifra a nivel pictórico.

OA 4

Trascribe esta guía en tu cuaderno, agregando como título el número de la clase. Necesitarás el Texto del estudiante y el Cuaderno de actividades. De igual manera, al final de este documento se adjuntan las páginas necesarias de ambos libros, para que puedas desarrollar esta guía.

Inicio

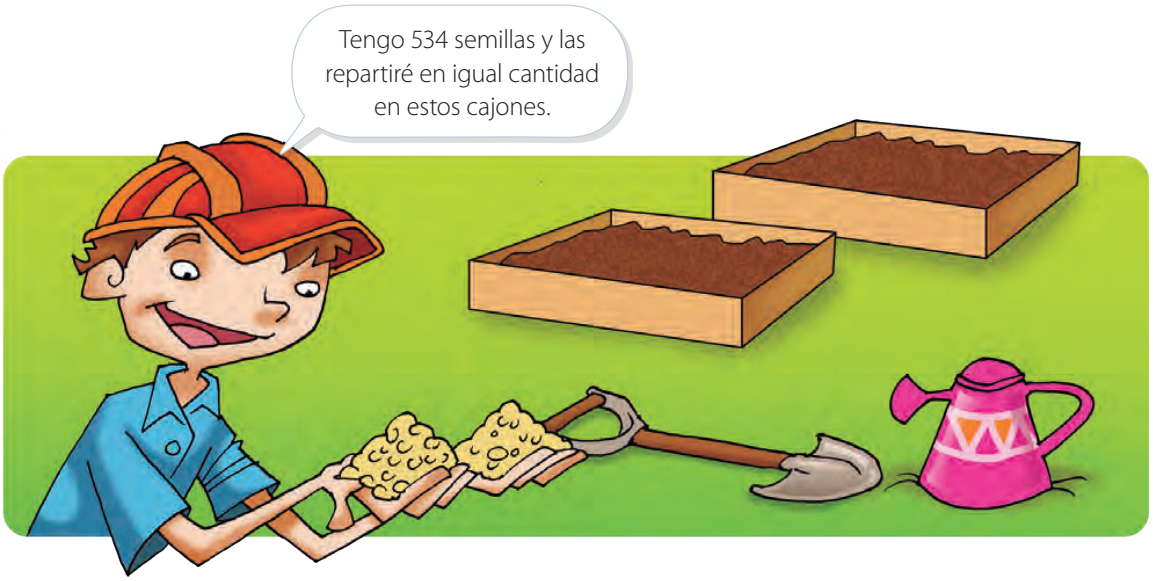

Escribe en tu cuaderno el siguiente problema que aparece en la **página 67** del *Texto del Estudiante.*

Juan plantará algunas semillas de lechugas en los siguientes cajones.

¿Cuántas semillas plantará en cada cajón?

La cantidad de semillas que se plantarán en cada cajón la puedes calcular como 534 : 2.

534 : 2 = ?

Escribe en tu cuaderno, la siguiente explicación de cómo se resuelve el problema anterior de manera pictórica. Esta explicación aparece en la **página 68 y 69** del *Texto del Estudiante*

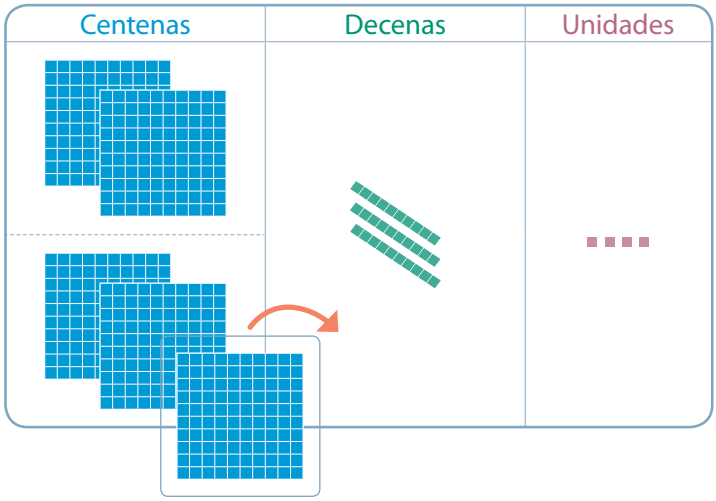

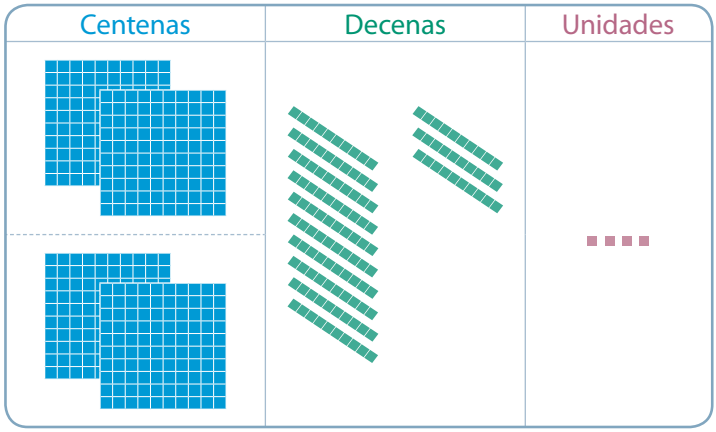

Al dividir 5 centenas en 2 grupos, cada uno de ellos tendrá 2 centenas y sobrará 1 centena.

Reagrupa el resto de las centenas:

1 centena → 10 decenas

Al sumar las decenas obtienes 13 decenas.

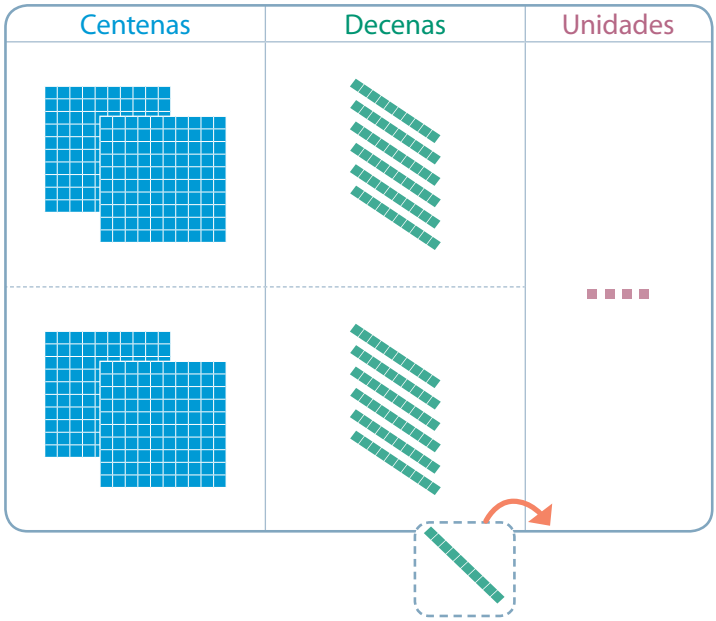

Al dividir 13 decenas en 2 grupos, cada uno de ellos tendrá 6 decenas y sobrará 1 decena.

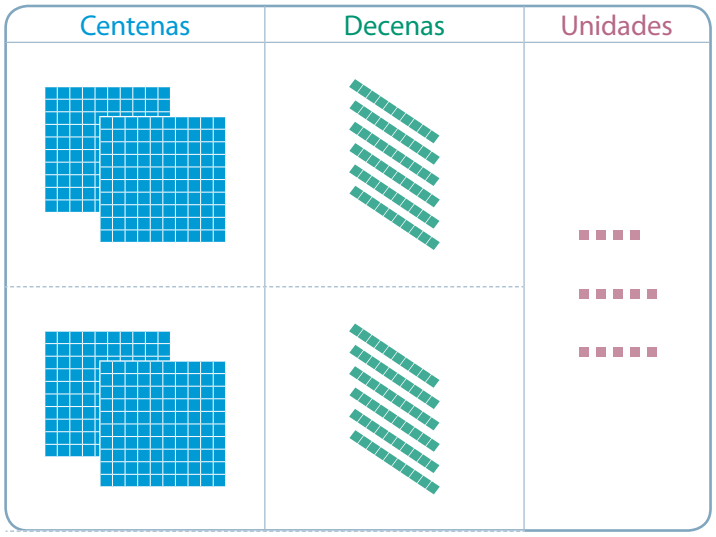

Reagrupa el resto de las decenas:

1 decena → 10 unidades

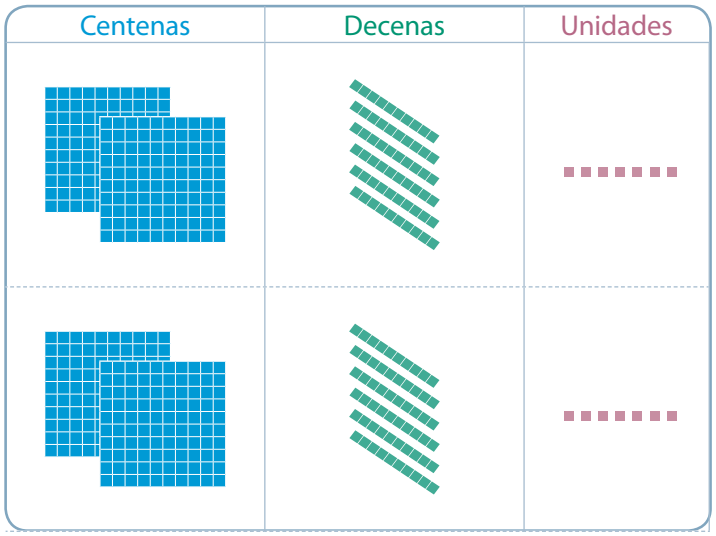

Al sumar las unidades obtienes 14 unidades.

Por último, divide las unidades en 3.

0

Por lo tanto, 534 : 2 = 267 → Cociente

Dividendo Divisor

Respuesta: Juan plantará 267 semillas en cada cajón.

Desarrollo

Escribe y resuelve en tu cuaderno, cada una de las siguientes actividades.

1.

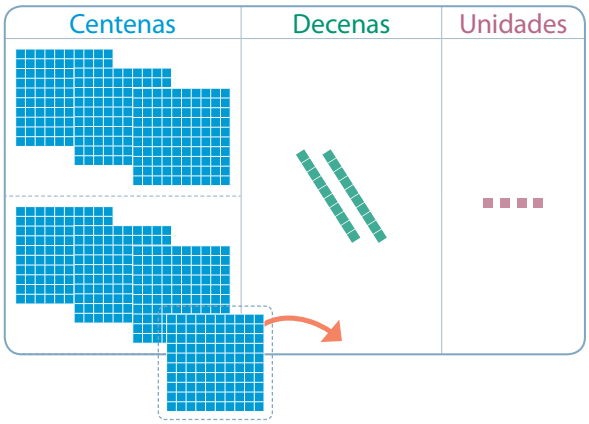

Escribe en tu cuaderno la siguiente actividad que corresponde a un ejercicio de la **página 69** del *Texto del Estudiante* y debes completarlo con lo que solicita la **página 70.**

Completa, paso a paso, la resolución del siguiente problema.

Matilde vendió su cosecha de 724 zanahorias a dos restaurantes. Si todos los restaurantes reciben la misma cantidad de zanahorias, ¿cuantas le corresponde a cada uno?

La cantidad de zanahorias que recibirá cada restaurante la puedes calcular como: 724 : 2.

724 : 2 = ?

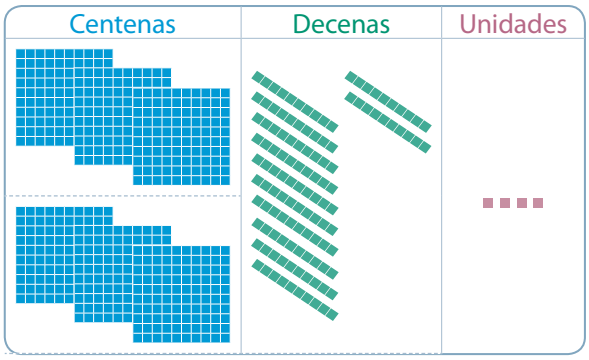

Primero, divide las centenas en 2.

7 centenas divididas en 2 son ☐ centenas con resto ☐ centena.

Reagrupa el resto de las centenas:

☐ centenas = ☐ decenas

Suma las decenas:

☐ decenas más ☐ decenas son ☐ decenas.

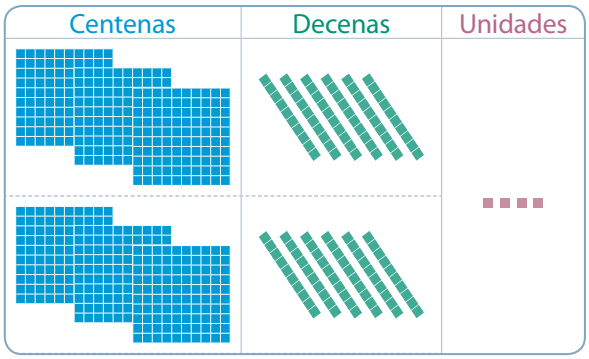

☐ decenas divididas en 2 son ☐ decenas con resto ☐ decena.

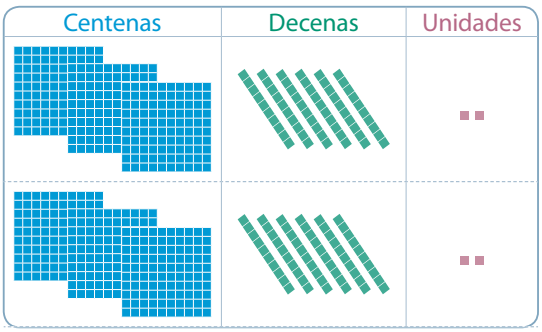

Continúas con la división

4 unidades divididas en 2 son ☐ unidades.

Respuesta: Por lo tanto, a cada restaurante le corresponden ☐ zanahorias.

Comprueba tus resultados según solucionario de la **página 331** del *Texto del Estudiante*.

Escribe y resuelve en tu cuaderno, cada una de las siguientes actividades.

2. Escribe y resuelve, en tu cuaderno, las siguientes divisiones, utilizando los bloques multibase.

a) 126 : 3 =

Centena	Decena	Unidad

b) 326 : 2 =

Centena	Decena	Unidad

Cierre

Evaluación de la clase
Escribe y responde, en tu cuaderno, las siguientes preguntas.

1 **Al resolver la división 615 : 5, ¿cuántas centenas se obtienen?**

Centena	Decena	Unidad

a) 1
b) 4
c) 5
d) 6

2 **Al resolver la división 534 : 3, ¿cuántas decenas se reagrupan?**

Centena	Decena	Unidad

a) 1
b) 2
c) 3
d) 4

3 **¿Cuál es el resultado de la siguiente división?**

238 : 2 =

Centena	Decena	Unidad

a) 129
b) 124
c) 119
d) 114

Revisa tus respuestas en el solucionario y luego identifica tu nivel de aprendizaje, ubicando la cantidad de respuestas correctas, en la siguiente tabla:

3 respuestas correctas:	Logrado.
2 respuestas correctas:	Medianamente logrado.
1 respuesta correcta:	Por lograr.

Completa el siguiente cuadro, en tu cuaderno:

Mi aprendizaje de la clase número _____ fue: _____.

5º
básico

Texto escolar

Matemática

Unidad
1

A continuación, puedes utilizar las páginas del texto escolar correspondientes a la clase.

División por números de una cifra

Ya has resuelto divisiones entre números de dos cifras y un número de una cifra aplicando el algoritmo de la división. Ahora, ampliarás este aprendizaje para resolver divisiones con números de tres cifras.

Aprendo

Objetivo: **Dividir reagrupando centenas, decenas y unidades.**

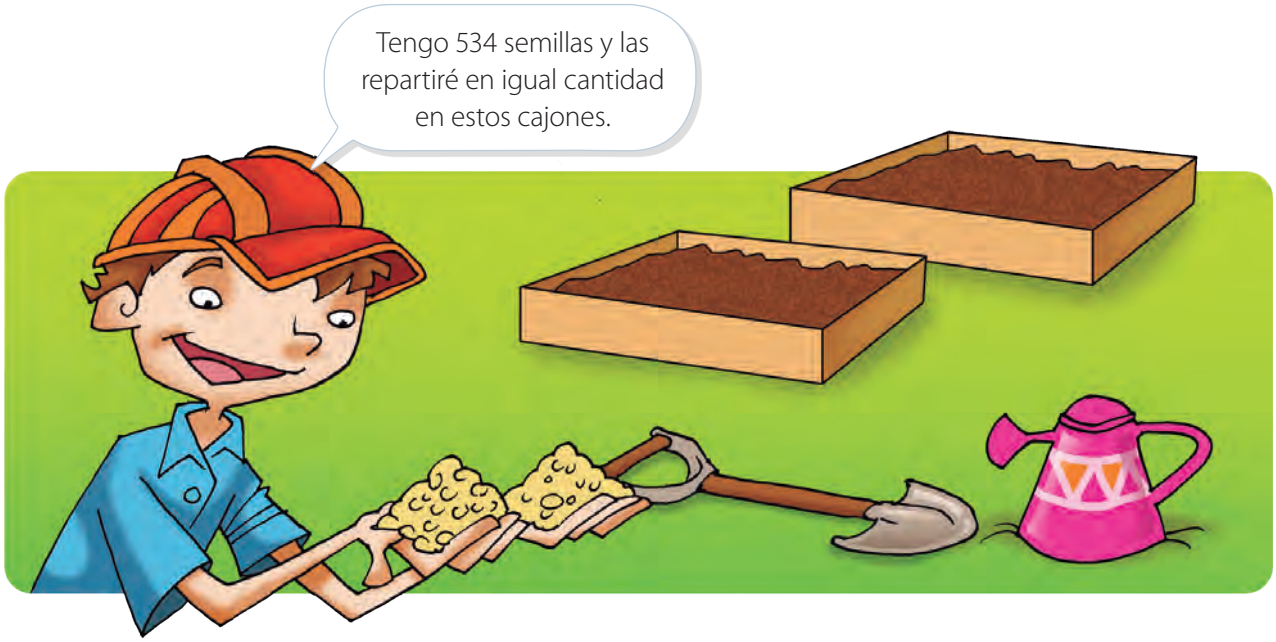

▶ Juan plantará algunas semillas de lechugas en los siguientes cajones.

¿Cuántas semillas plantará en cada cajón?

La cantidad de semillas que se plantarán en cada cajón la puedes calcular como 534 : 2.

534 : 2 = ?

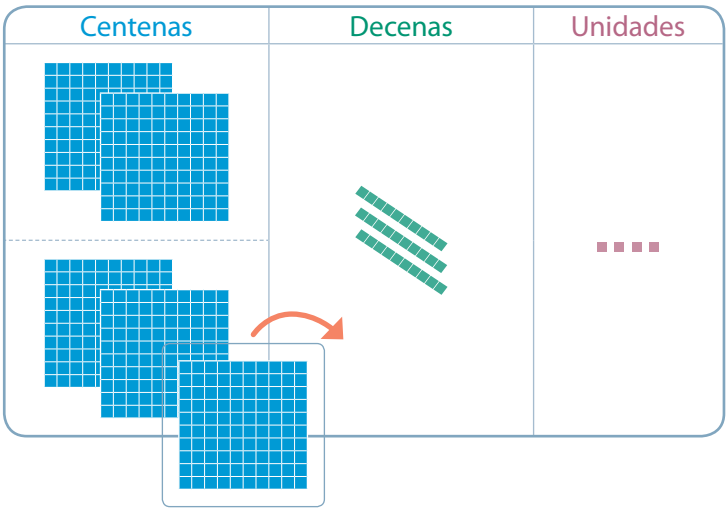

Primero divide las centenas en 2.

$$\begin{array}{r} 5'34 : 2 = 2 \\ -\ 4 \\ \hline 1 \end{array}$$

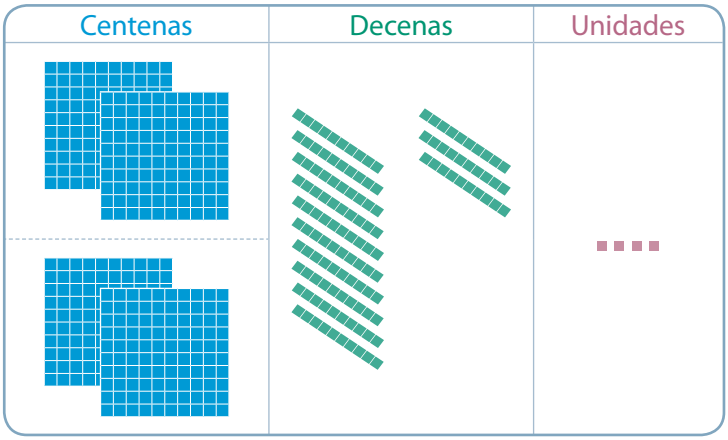

Al dividir 5 centenas en 2 grupos, cada uno de ellos tendrá 2 centenas y sobrará 1 centena.

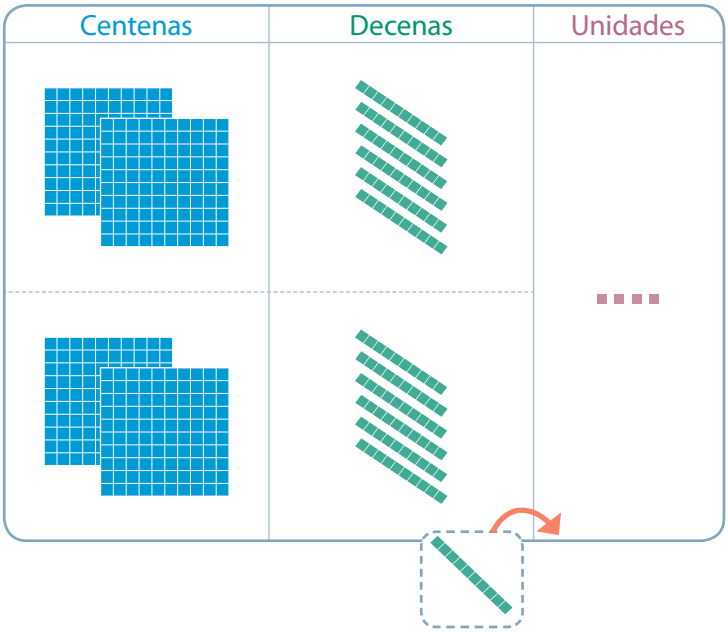

Reagrupa el resto de las centenas:

1 centena ⟶ 10 decenas

Al sumar las decenas obtienes 13 decenas.

$$\begin{array}{r} 5'34 : 2 = 2 \\ -\ 4 \\ \hline 13 \end{array}$$

Luego, divide las decenas en 2.

$$\begin{array}{r} 5'34 : 2 = 26 \\ -\ 4 \\ \hline 13 \\ -\ 12 \\ \hline 1 \end{array}$$

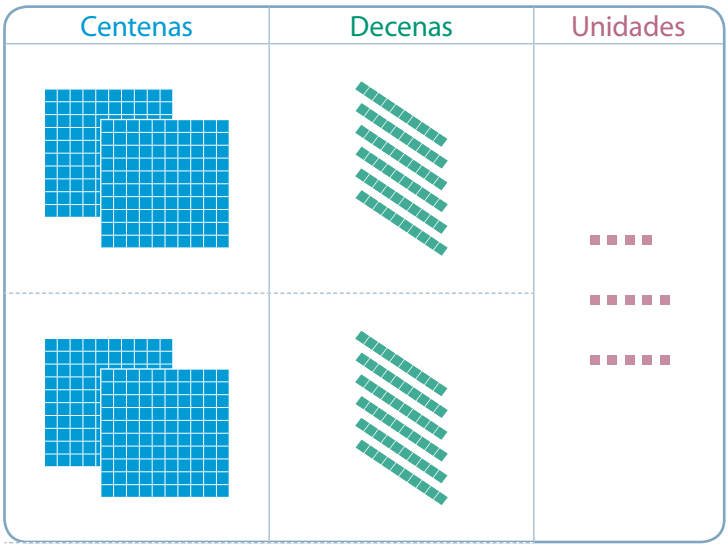

Al dividir 13 decenas en 2 grupos, cada uno de ellos tendrá 6 decenas y sobrará 1 decena.

Reagrupa el resto de las decenas:

1 decena → 10 unidades

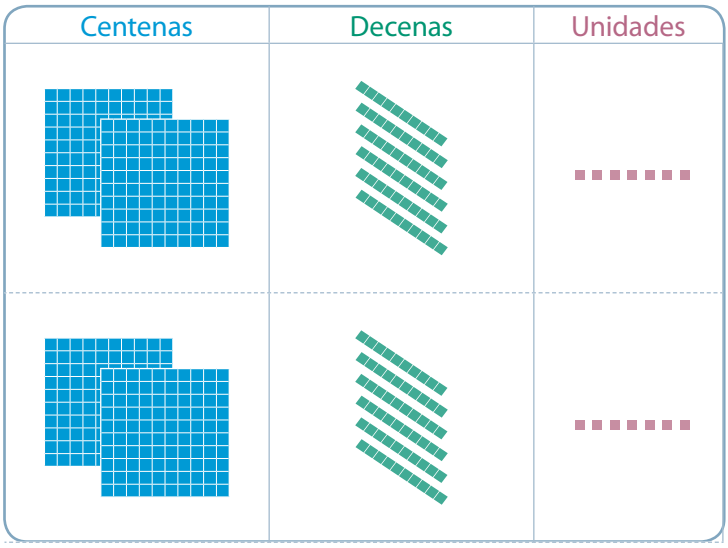

Al sumar las unidades obtienes 14 unidades.

5´3´4 : 2 = 26
− 4
13
− 12
14

Por último, divide las unidades en 3.

5´3´4´ : 2 = 267
− 4
13
− 12
14
− 14
0

Por lo tanto, 534 : 2 = 267 → Cociente

Dividendo Divisor

Respuesta: Juan plantará 267 semillas en cada cajón.

Puedes usar multiplicaciones relacionadas para **comprobar** si el cociente obtenido es cercano al real.

2 • 100 = 200 2 • 200 = 400 2 • 300 = 600

534 es más cercano a 600 que a 400. Entonces, 534 : 2 se aproxima a 600 : 2.

600 : 2 = 300 El cociente estimado es 300 y es cercano al resultado.

Practico

1

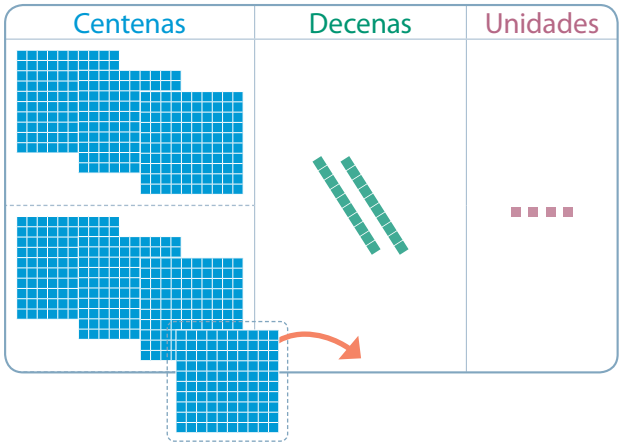

Completa, paso a paso, la resolución del siguiente problema.

Matilde vendió su cosecha de 724 zanahorias a dos restaurantes. Si todos los restaurantes reciben la misma cantidad de zanahorias, ¿cuantas le corresponde a cada uno?

La cantidad de zanahorias que recibirá cada restaurante la puedes calcular como: 724 : 2.

724 : 2 = ?

Primero, divide las centenas en 2.

7'24 : 2 = 3
− 6
1

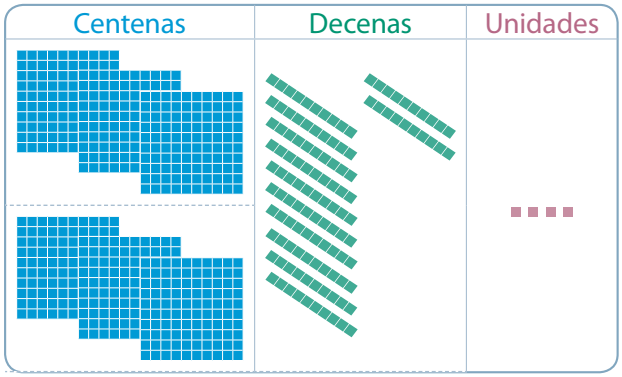

7 centenas divididas en 2 son ☐ centenas con resto ☐ centena.

Reagrupa el resto de las centenas:

☐ centenas = ☐ decenas

Suma las decenas:

☐ decenas más ☐ decenas son ☐ decenas.

7'2'4 : 2 = 3
− 6
12

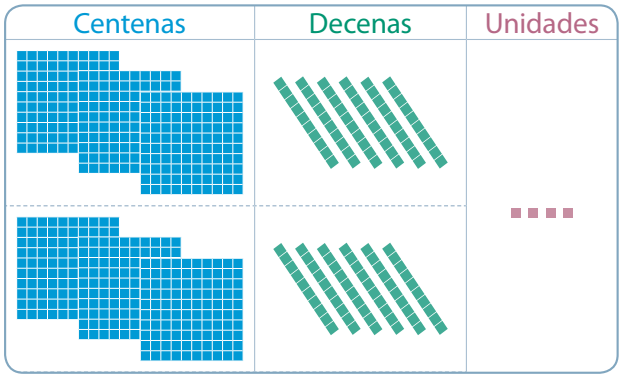

☐ decenas divididas en 2 son ☐ decenas con resto ☐ decena.

7'2'4' : 2 = 36
− 6
12
− 12
0

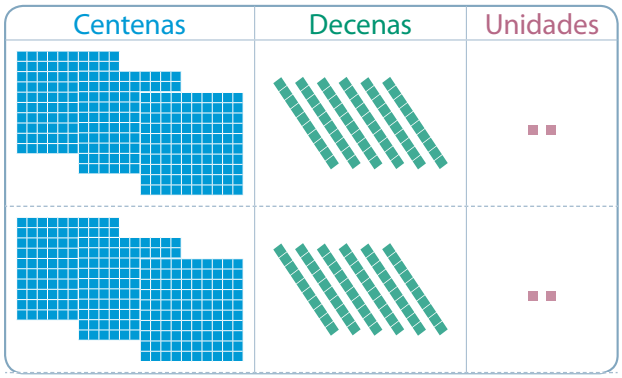

Continúas con la división

7'2'4' : 2 = 362
− 6
12
− 12
04
− 4
0

Entonces, 724 : 2 = 362

Respuesta: Por lo tanto, a cada restaurante le corresponden ☐ zanahorias.