nombre .....

curso ..... fecha .....

PAUTA - ACTIVIDADES: LEER Y ESCRIBIR NÚMEROS MENORES DE 50 B

1.

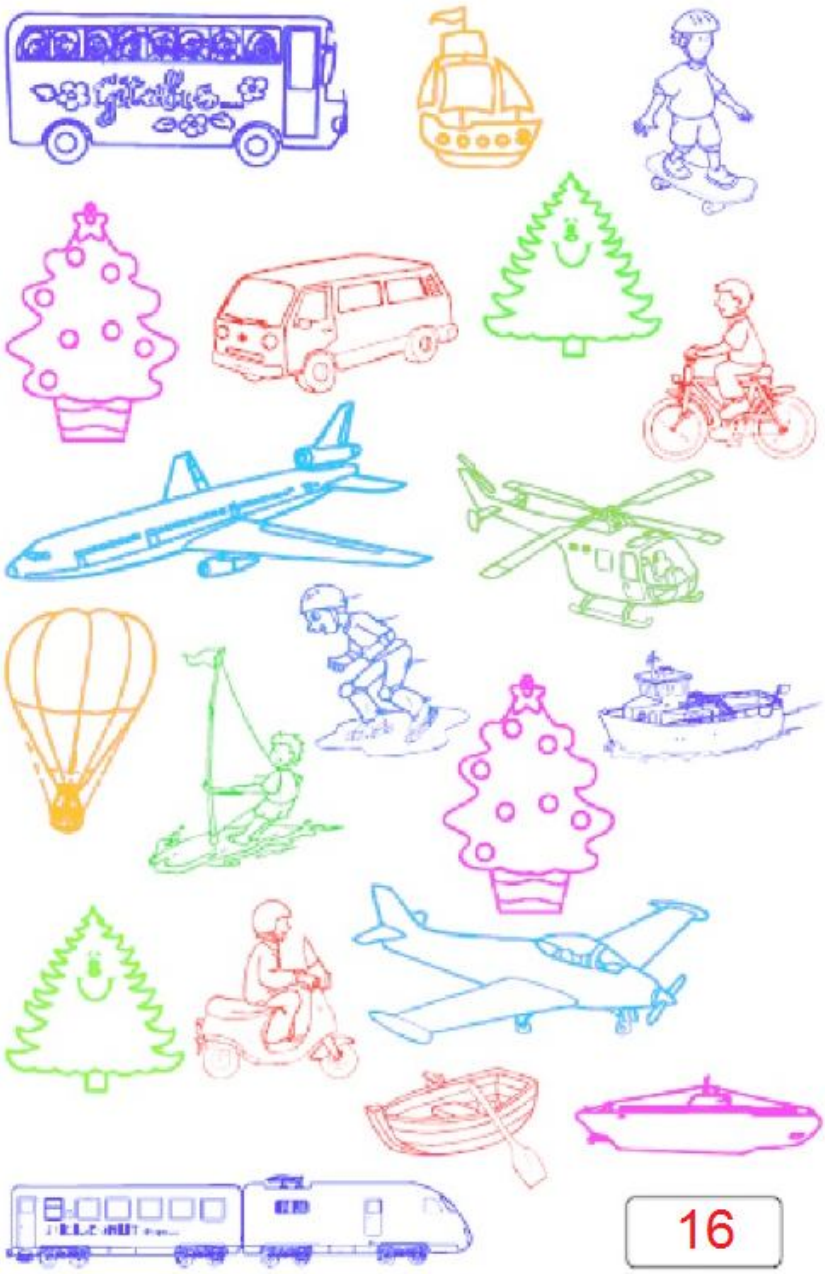

Cuente cuántos medios de transportes hay en la lámina y escriba la cantidad en el recuadro inferior.

2. Complete la siguiente tabla con los números que faltan.

0	1	2	3	4	5	6	7	8	9
10	11	12	13	14	15	16	17	18	19
20	21	22	23	24	25	26	27	28	29
30	31	32	33	34	35	36	37	38	39
40	41	42	43	44	45	46	47	48	49

3.

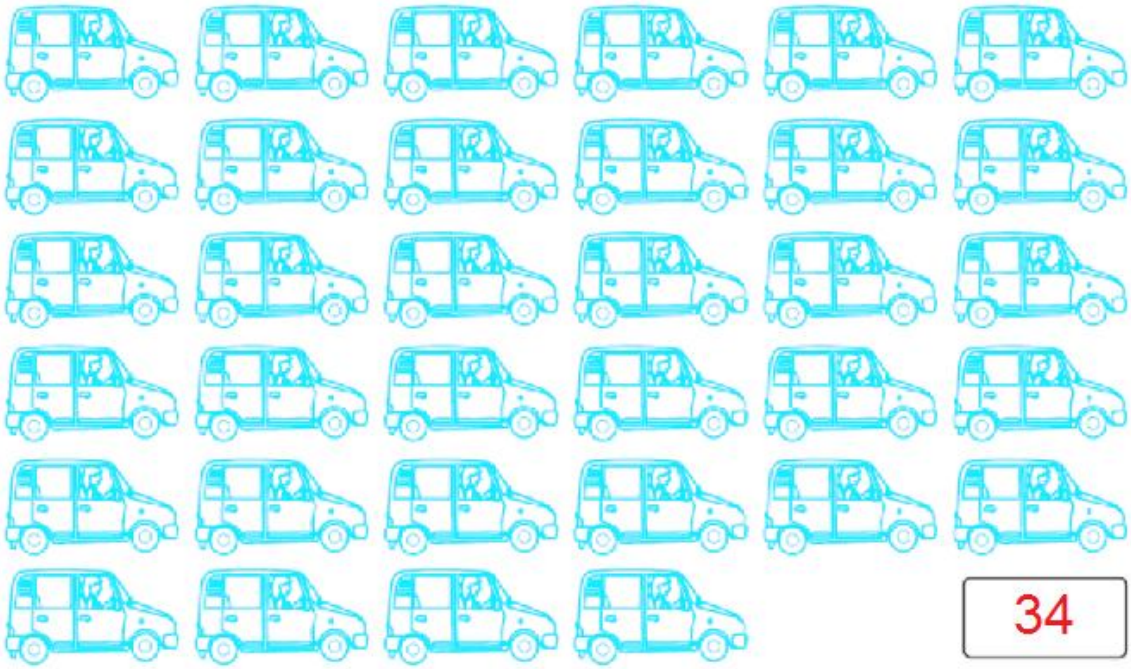

Cuente los autos y anote la cantidad en el recuadro inferior. Puedes agrupar de 2 en 2, 5 en 5, 10 en 10 para facilitar el conteo.

4.

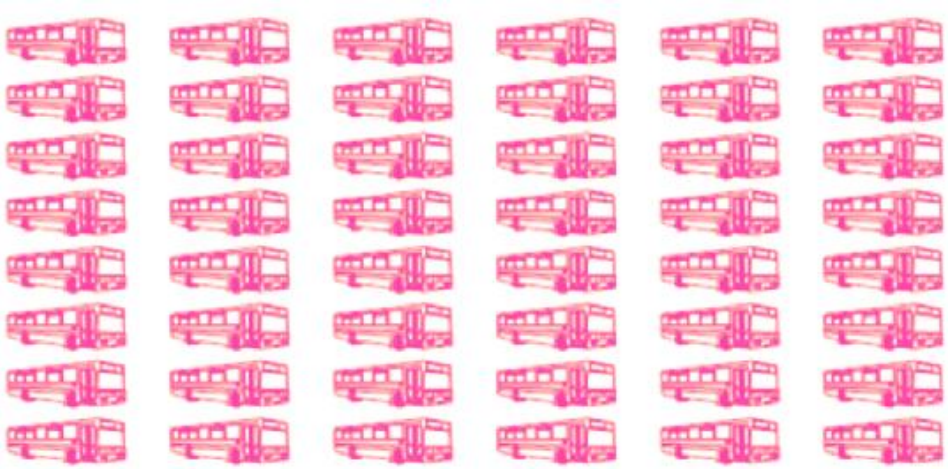

Cuente los buses y escriba la cantidad total en el recuadro de la derecha. Puedes agrupar de 2 en 2, 5 en 5, 10 en 10 para facilitar el conteo.

48

5.

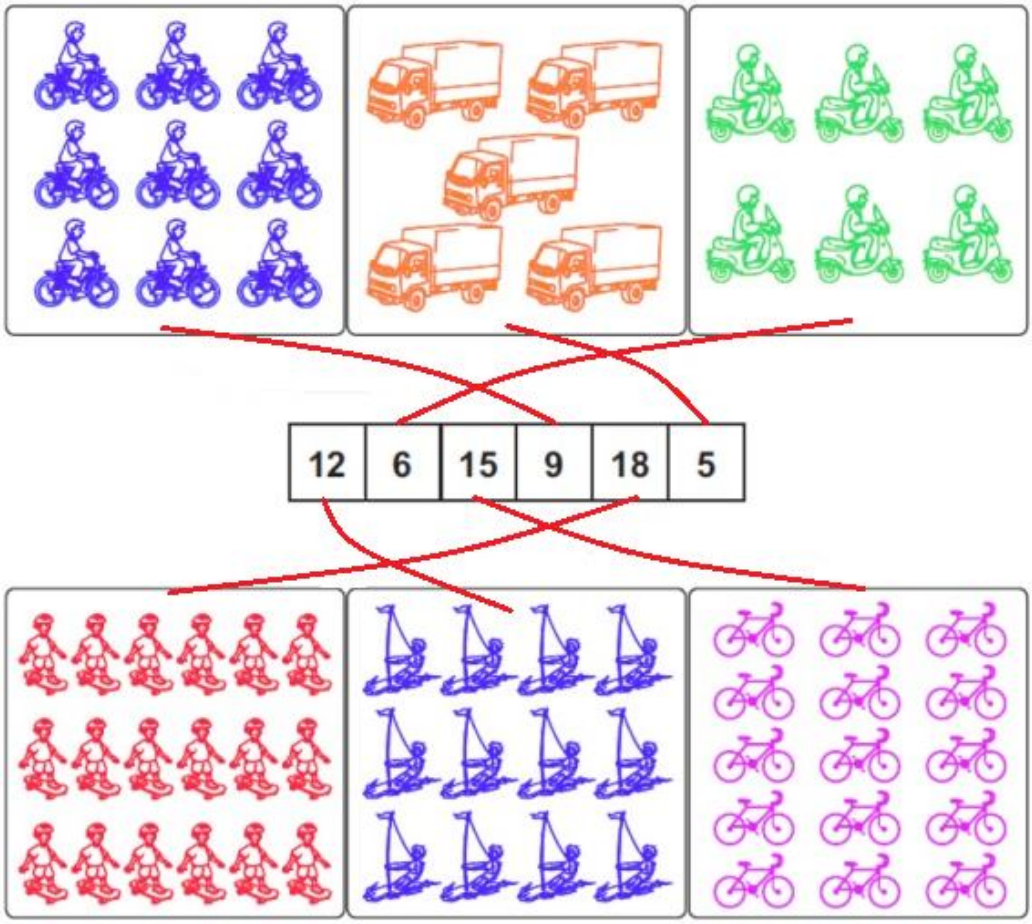

Cuente los elementos y una con una línea cada imagen con el número correspondiente.

6.

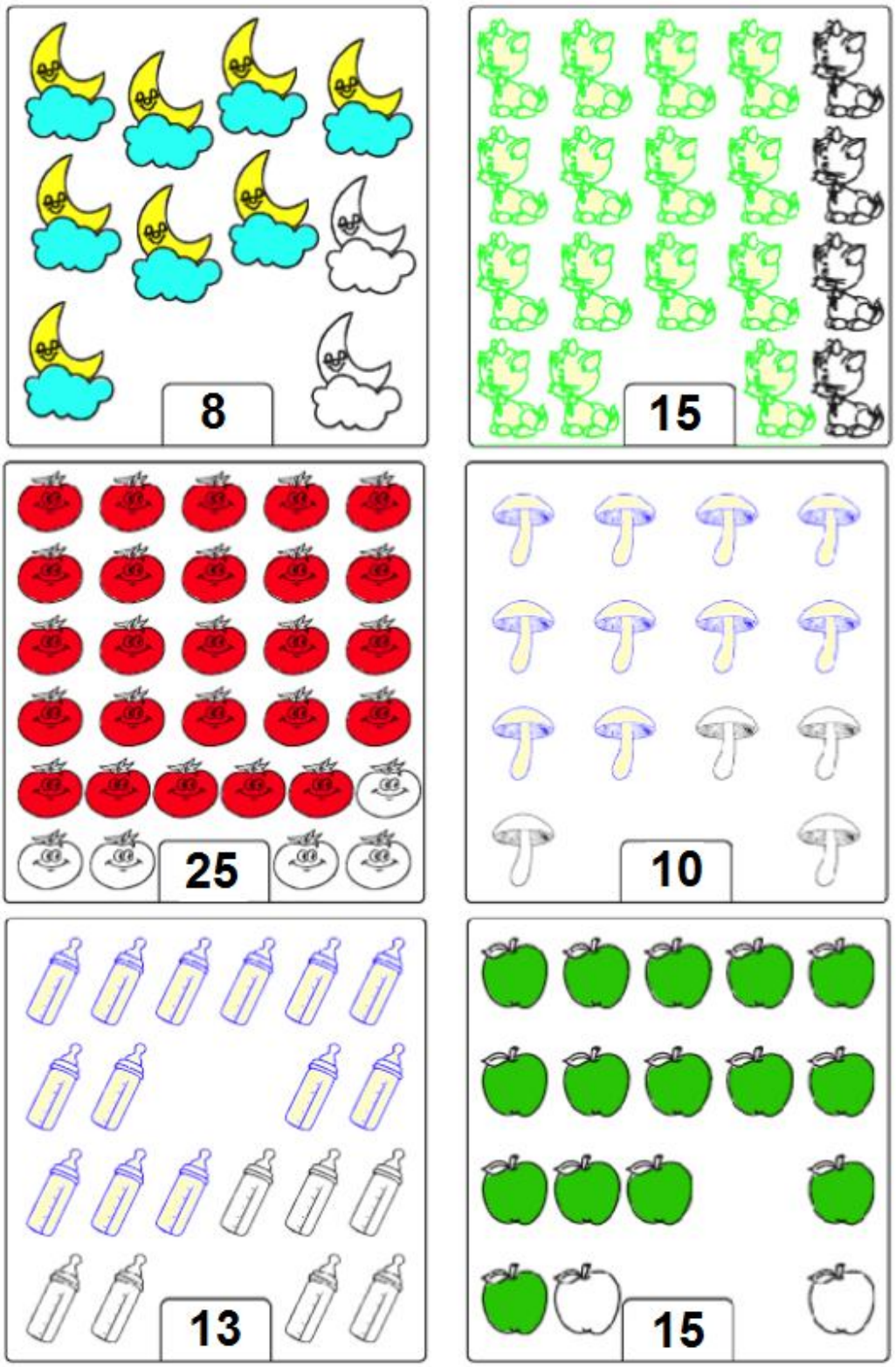

Pinte la cantidad de elementos que se indica en el recuadro

7.

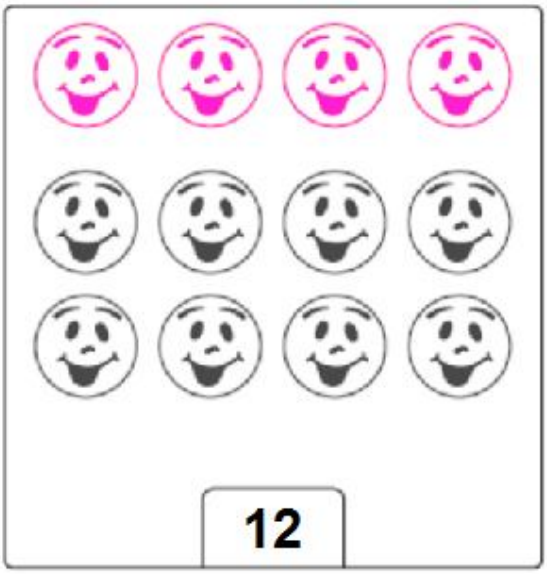

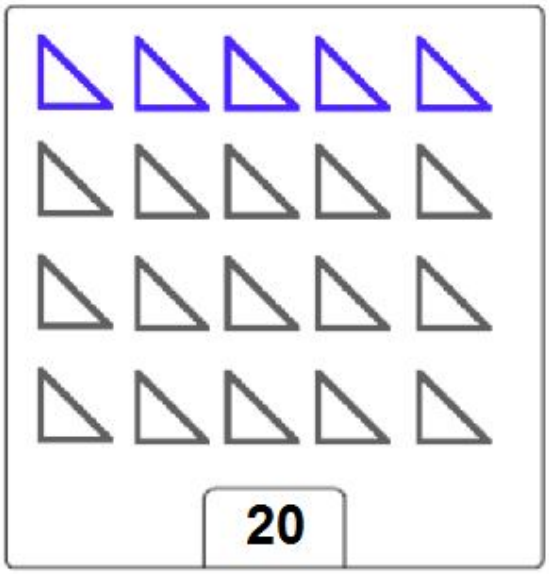

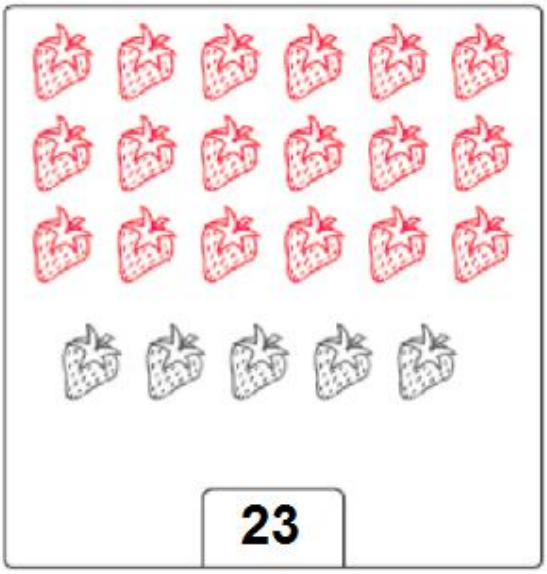

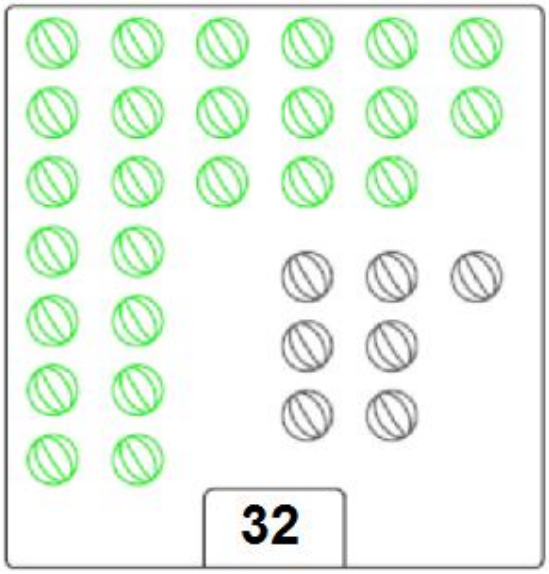

Dibuje y complete la cantidad indicada en el recuadro: