DÍA 5: CONTAMOS HASTA 100.

¿Cuántas estampillas hay?

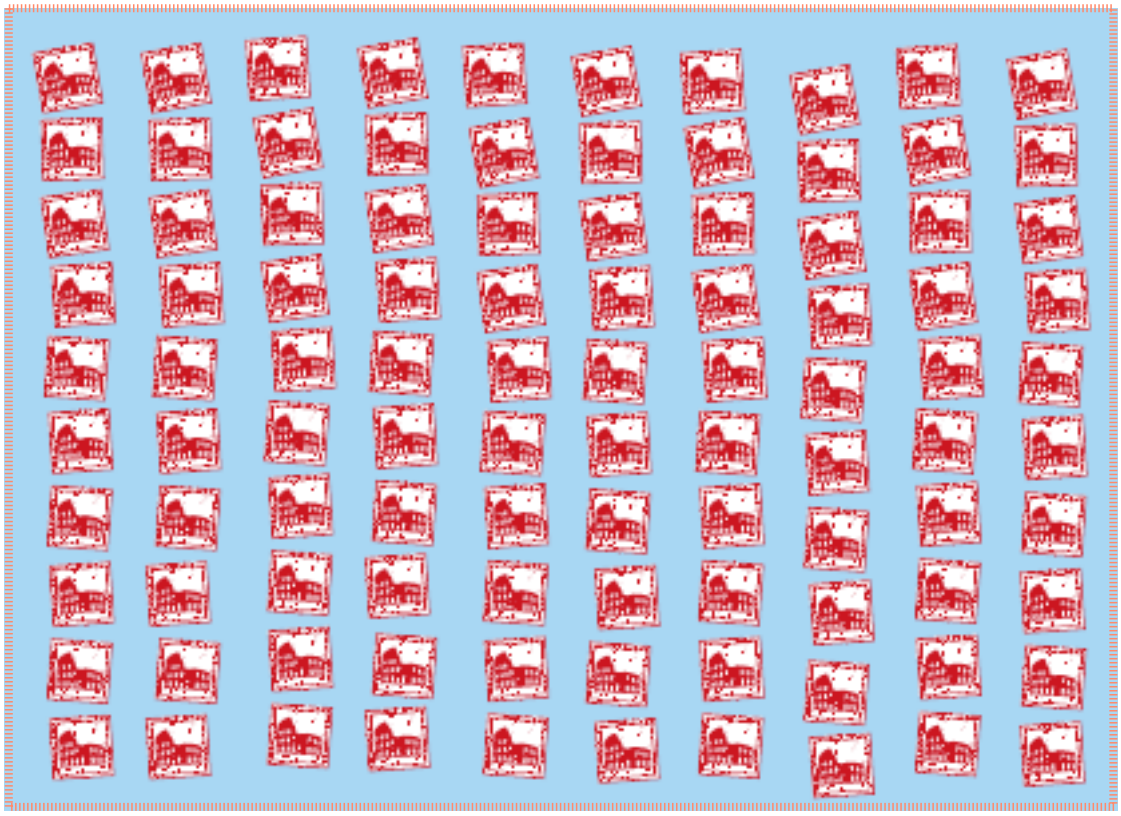

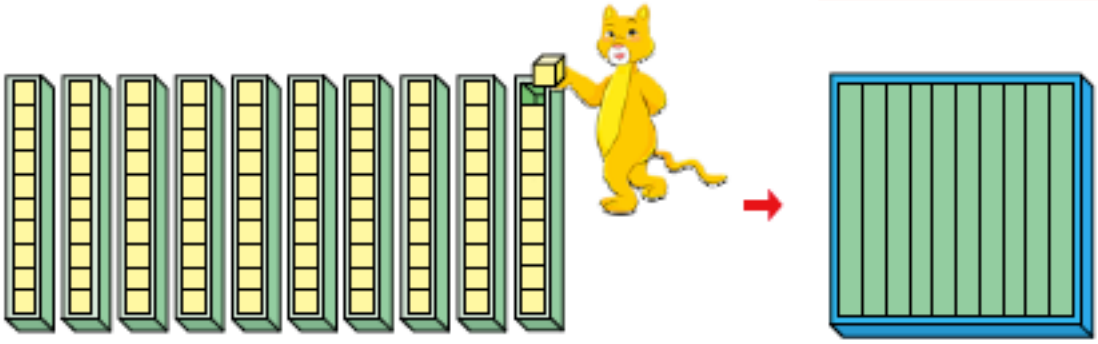

10 grupos de 10 unidades → 100

a) 10 sobres de 10 láminas es igual a _____ láminas.

b) 10 de 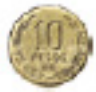 es igual a _____ pesos.